١-٥-٢	١-٥-٢	١-٣-٢
٤-٩-٦	١-٥-٢	٢-٦-٧
٧-٤-٥	٧-٨-٩	٩-٥-١

اختر الرقم الصحيح

SHREM ARTS
www.shremarts.com

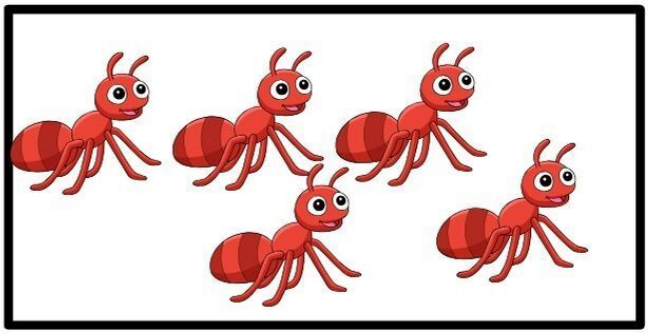

٤	٥	١

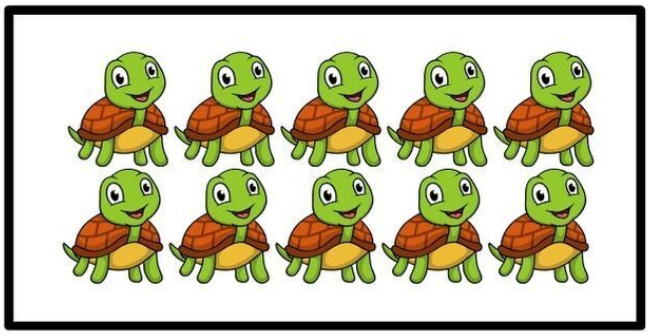

١٠	١٥	٧

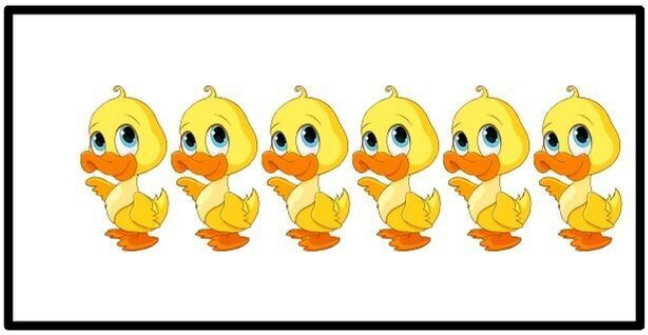

٢	٣	٦

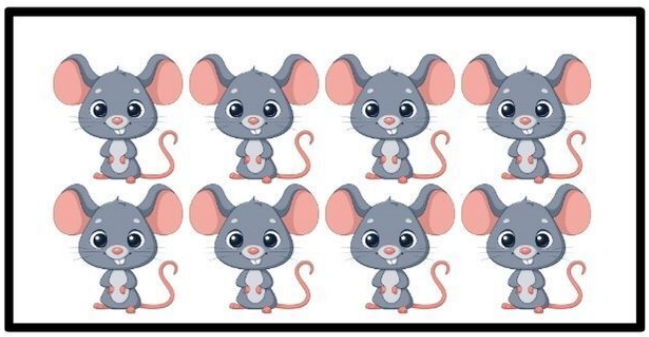

٩	٨	١٠

عد الاشياء واختر الرقم الصحيح

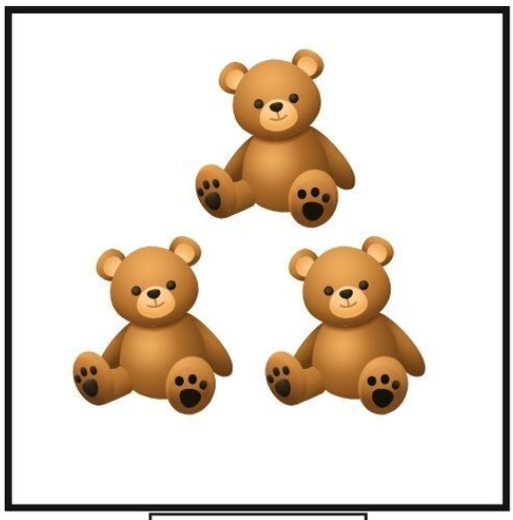

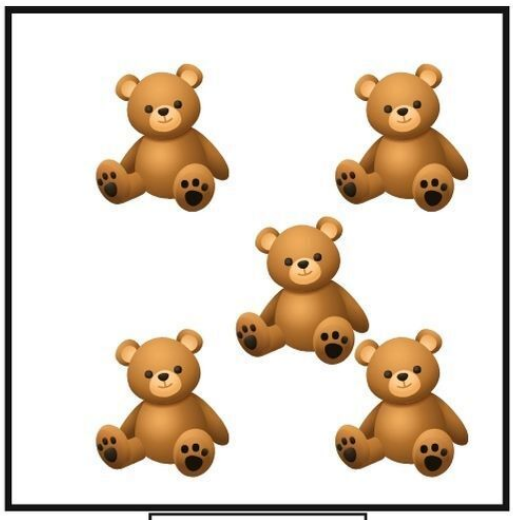

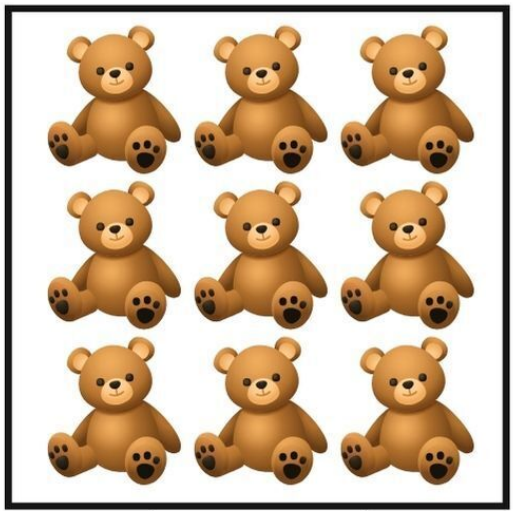

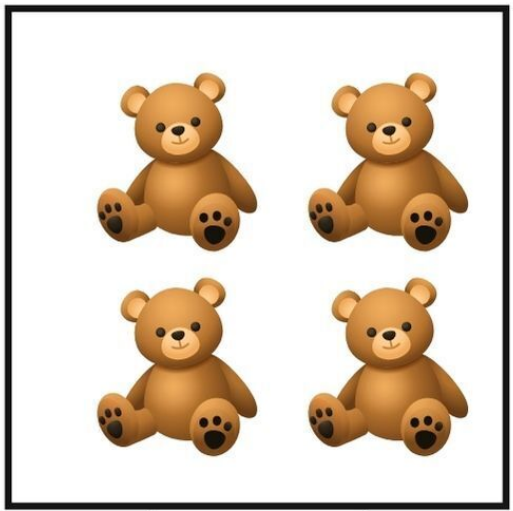

SHREM ARTS
www.shremarts.com

عد واكتب الرقم الصحيح

SHREM ARTS
www.shremarts.com

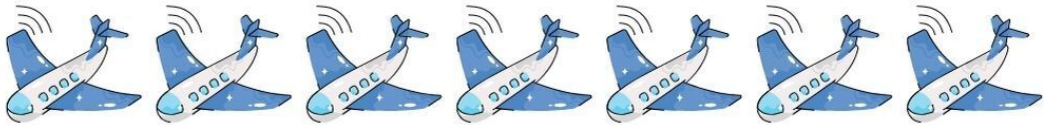

٦ ٤ ٢

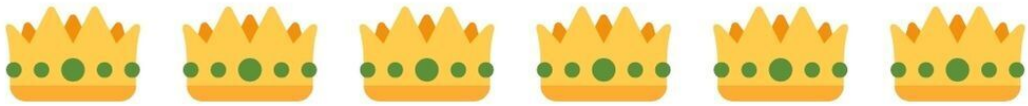

٦ ٨ ٩

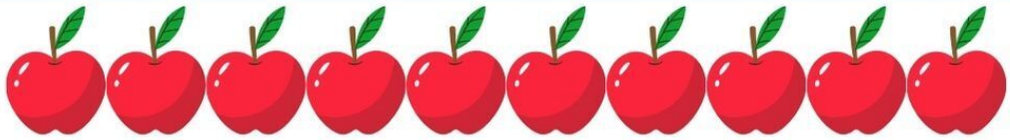

٢ ٧ ١٠

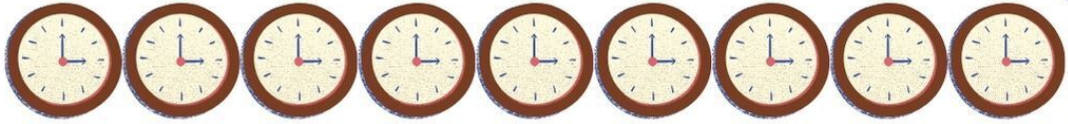

٩ ٣ ٥

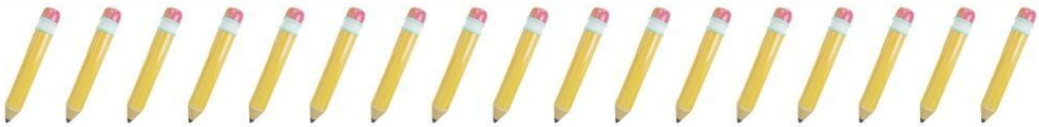

١٦ ١٧ ١٨

عد ثم احط الرقم الصحيح بالدائرة ثم اكتبه فى المربع

SHREM ARTS
www.shremarts.com

SHREM ARTS
www.shremarts.com

٣٩

٢٢

٣٤

٢١

١٣

١٦

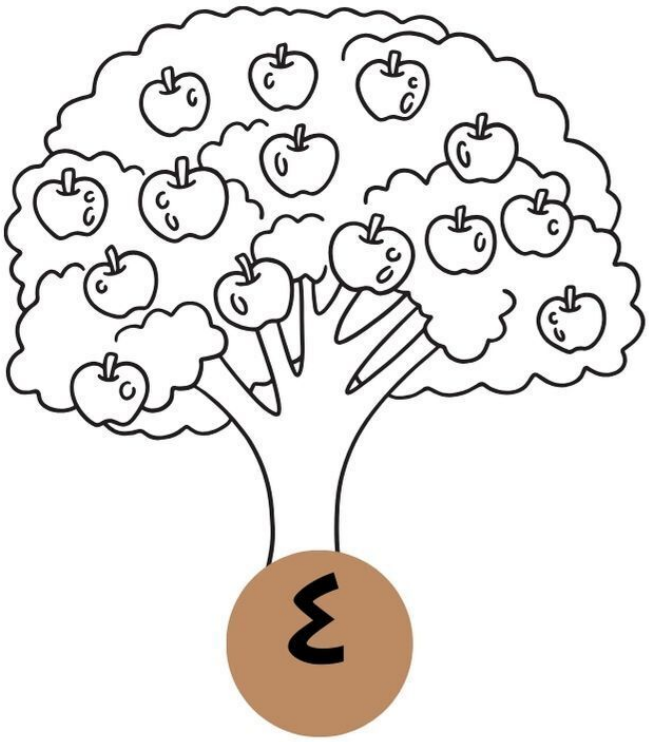

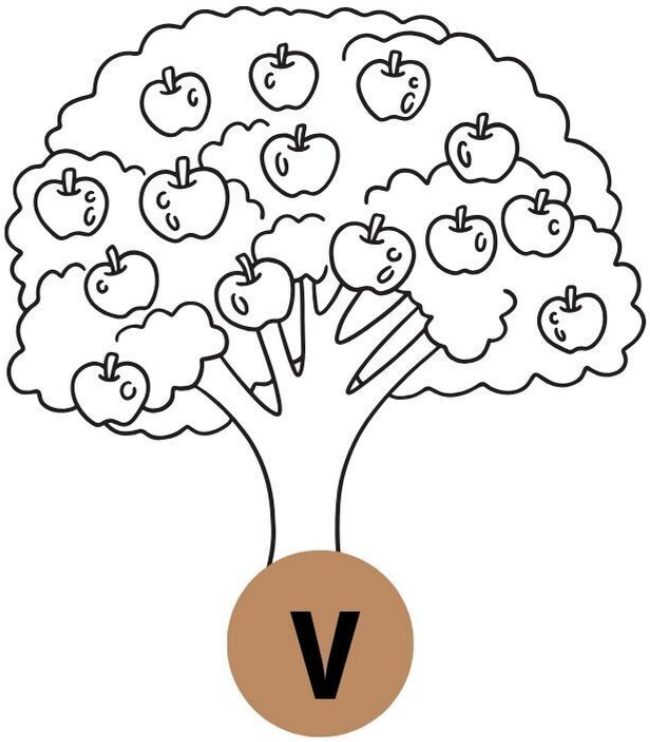

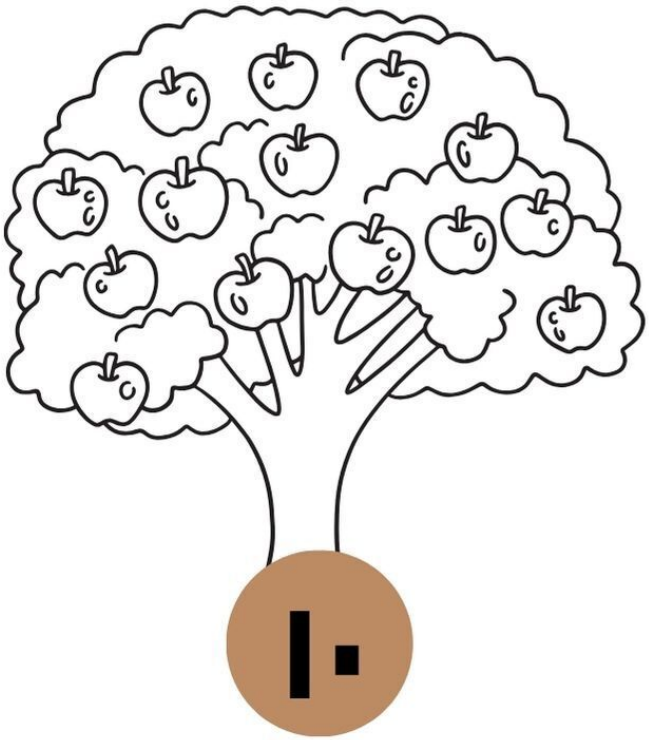

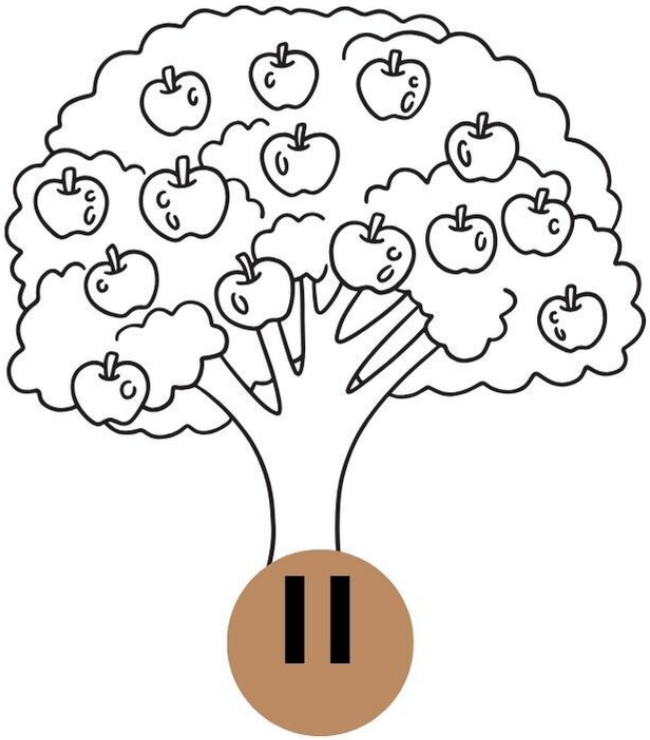

تعرف على رقم العشرات ثم اكتبه

لون التفاح بقدر العدد المكتوب

SHREM ARTS
www.shremarts.com

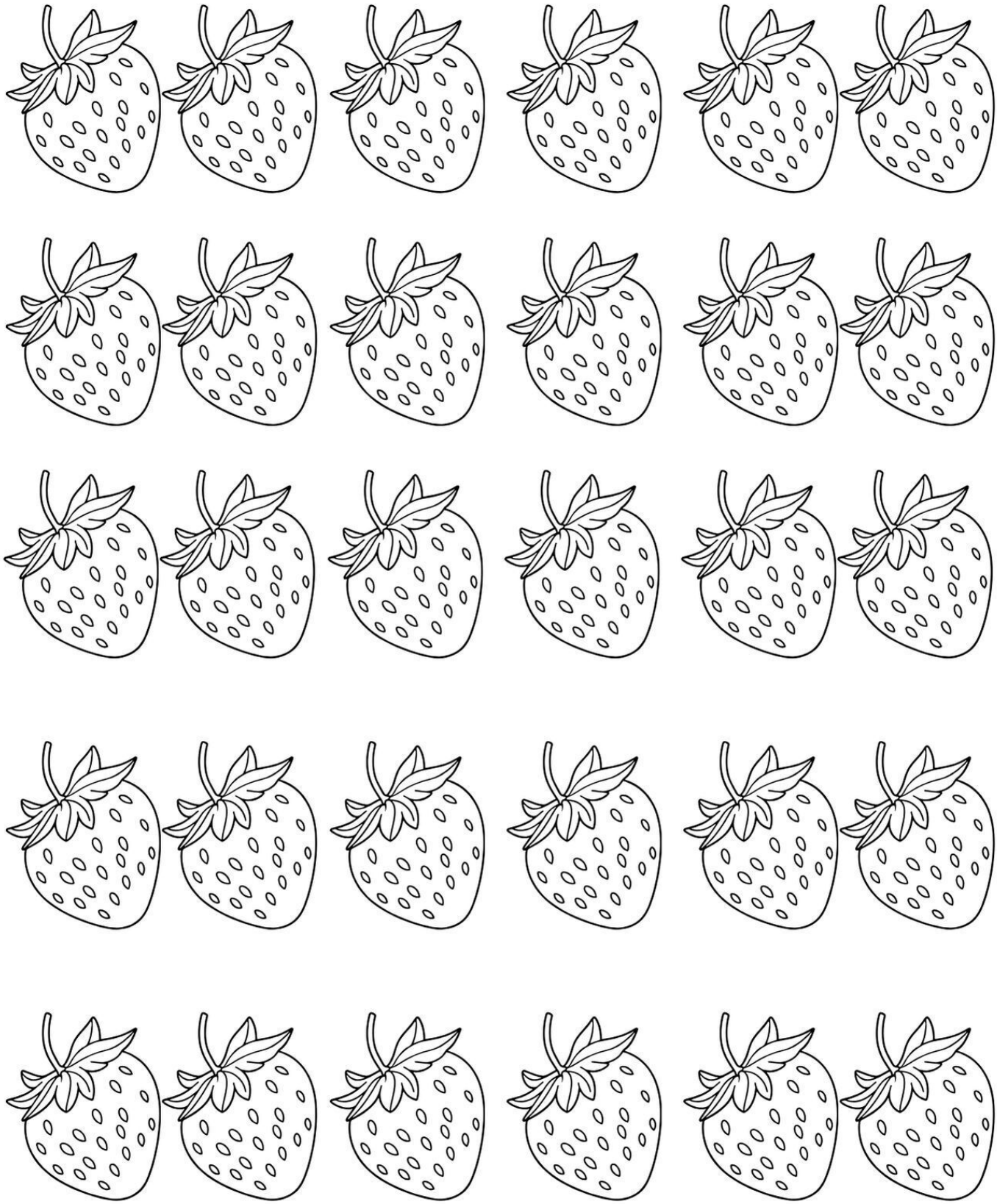

لون ٢٥ عنصر فقط

SHREM ARTS
www.shremarts.com

SHREM ARTS
www.shremarts.com

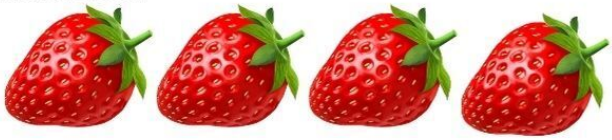

٣

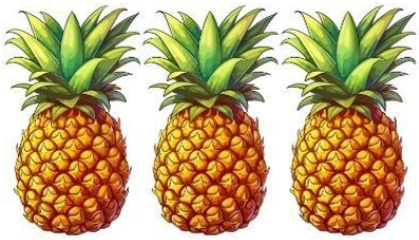

٥

١٠

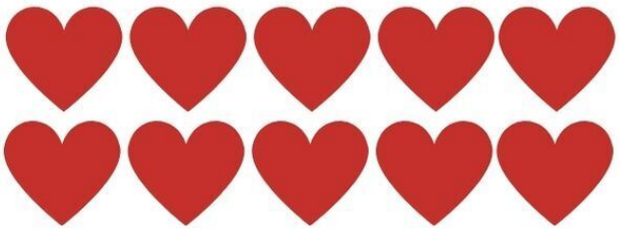

٧

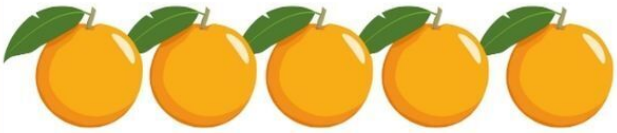

٨

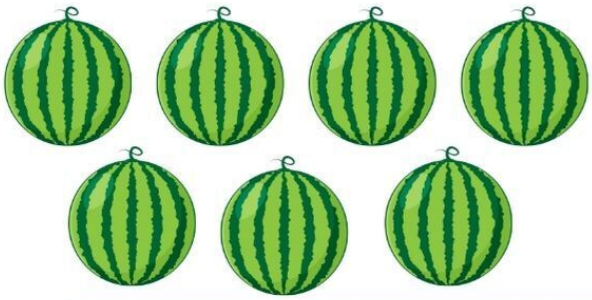

٤

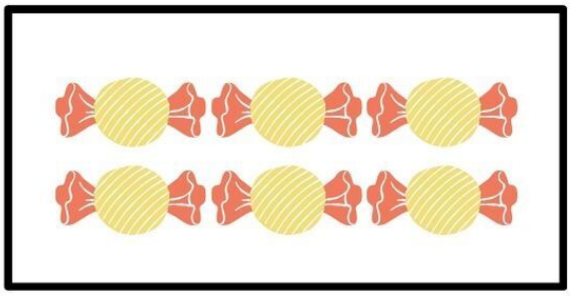

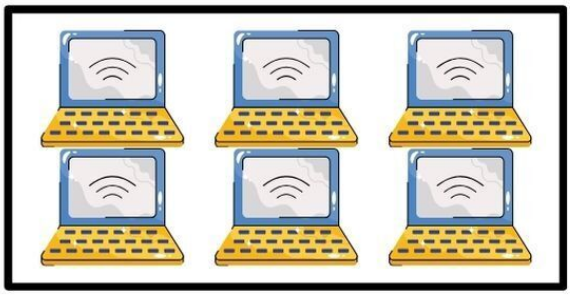

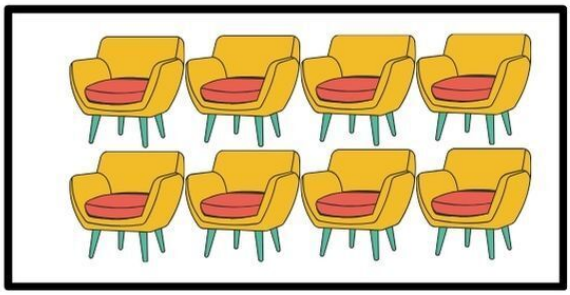

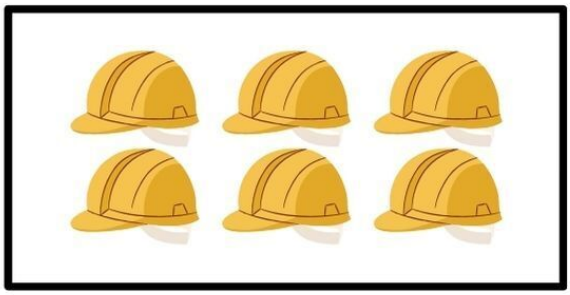

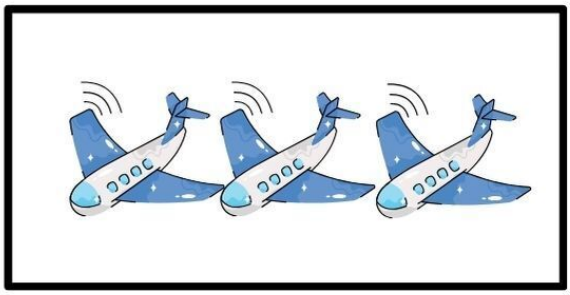

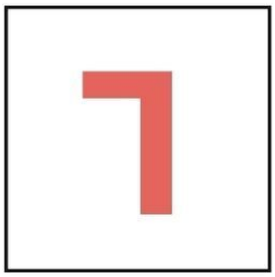

صل كل رقم بما يناسبه من مجموعة

SHREM ARTS
www.shremarts.com

صل الرقم بالمجموعة المناسبة

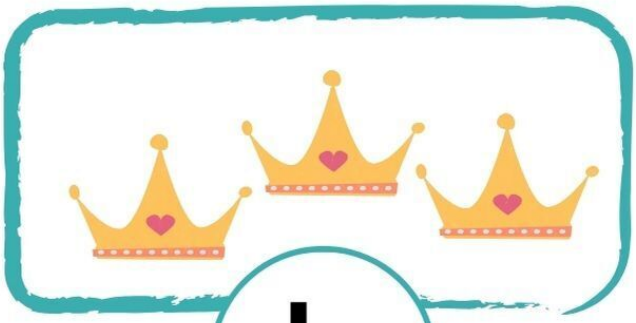

١

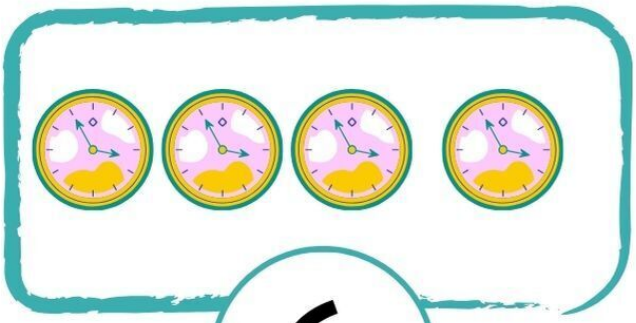

٤

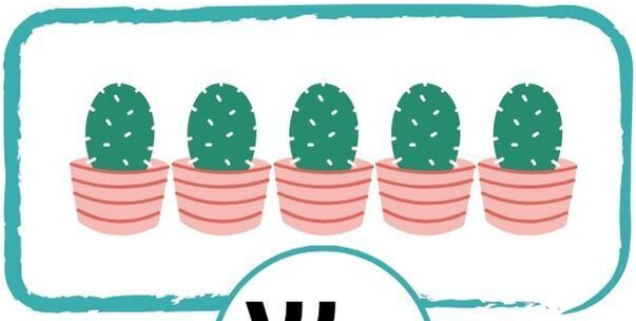

٣

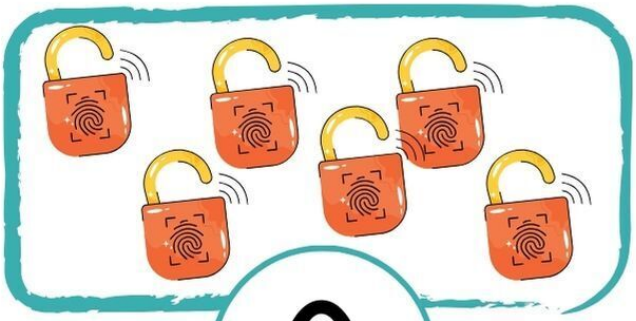

٥

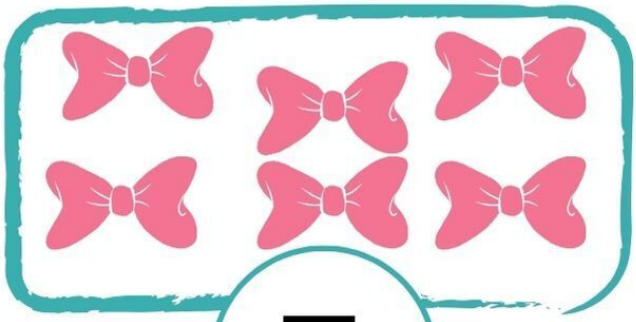

٢

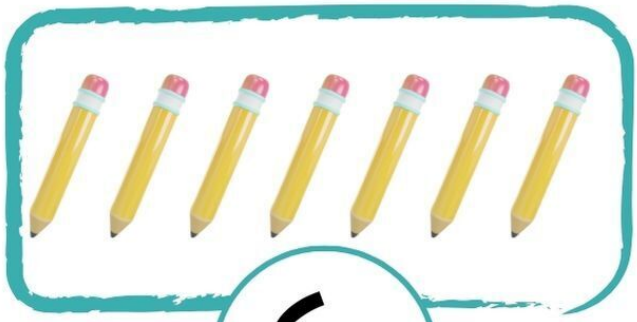

٤

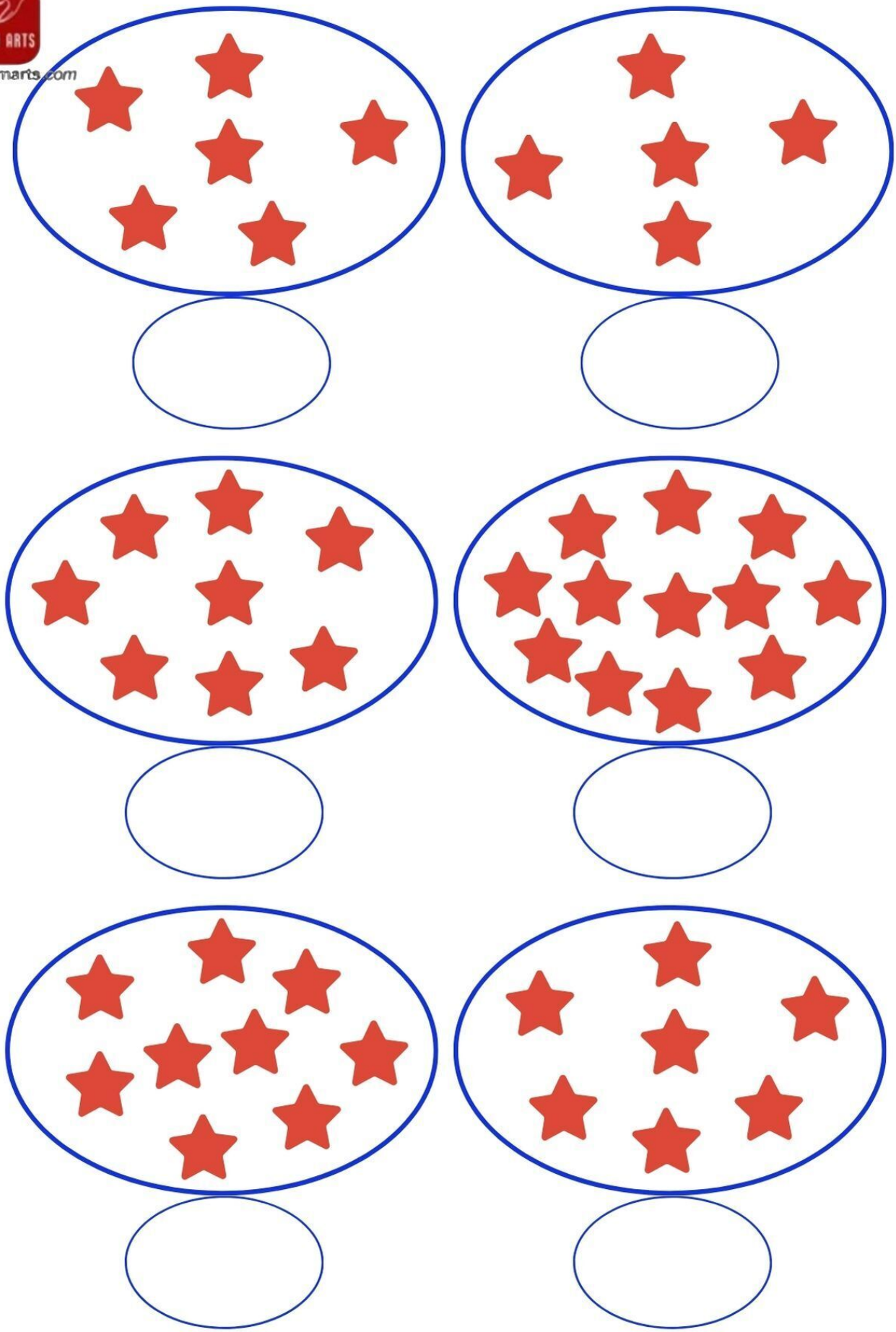

اشطب الاشياء الزائدة فى كل مجموعة

SHREM ARTS
www.shremarts.com

SHREM ARTS
www.shremarts.com

اكتب عدد النجوم فى كل بطاقة

SHREM ARTS
www.shremarts.com

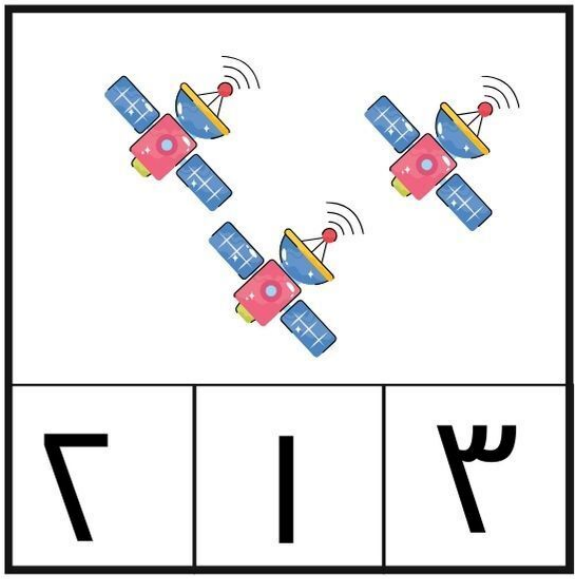

٣	١	٢

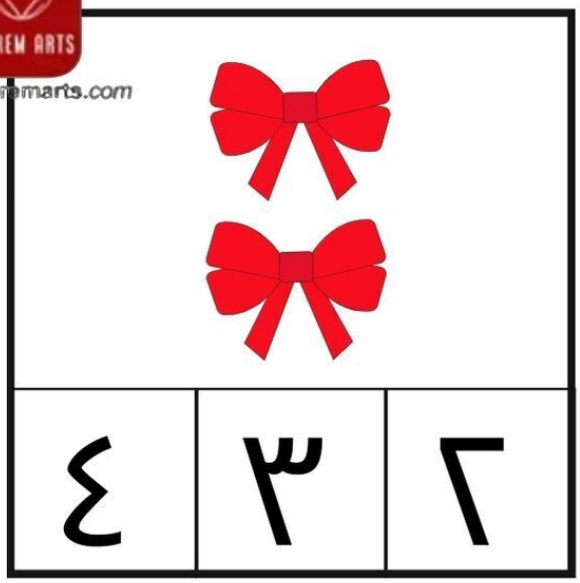

٢	٣	٤

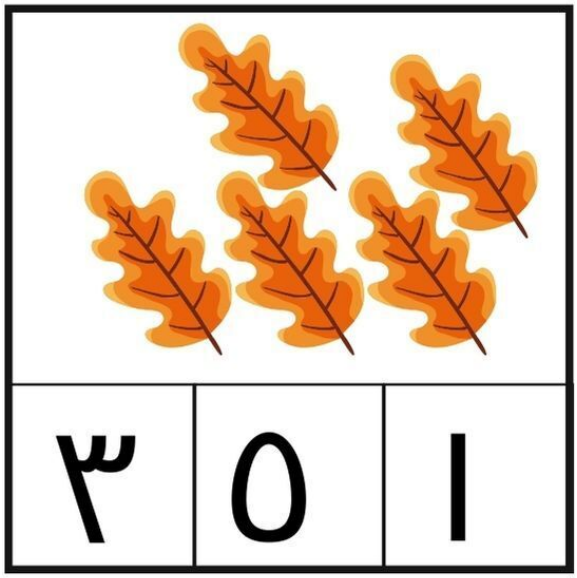

١	٥	٣

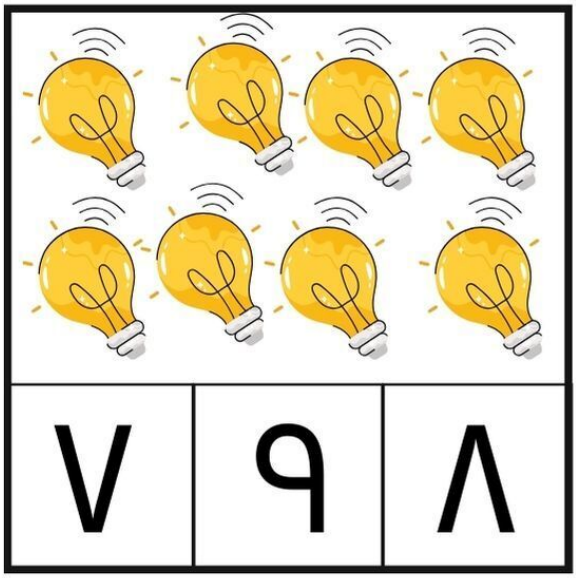

٨	٩	٧

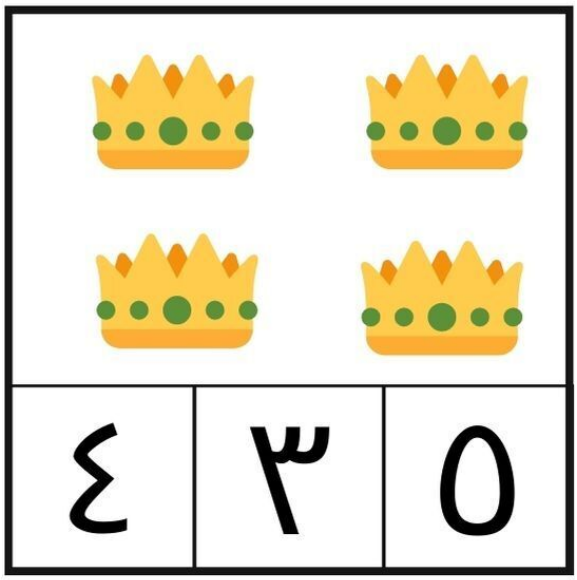

٥	٣	٤

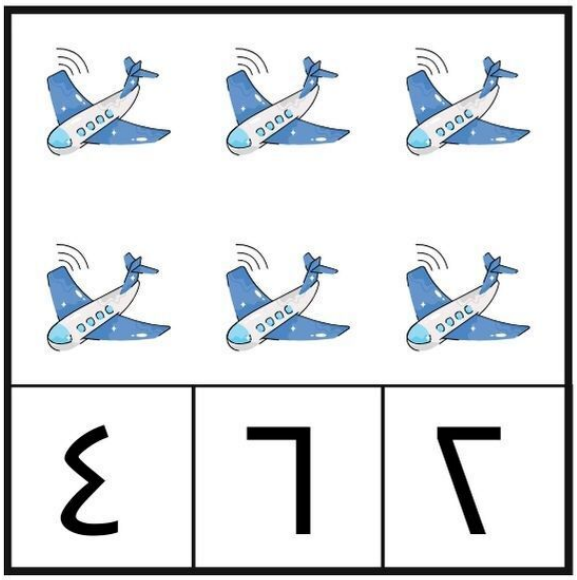

٢	٦	٤

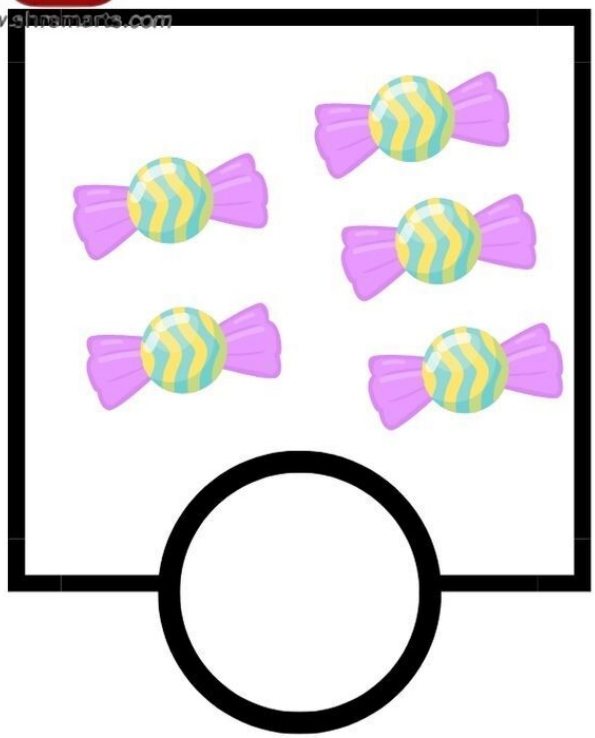

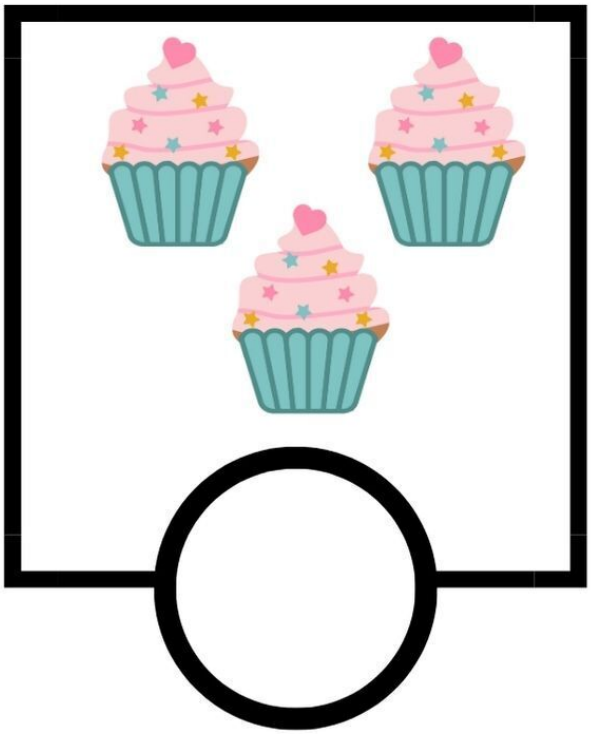

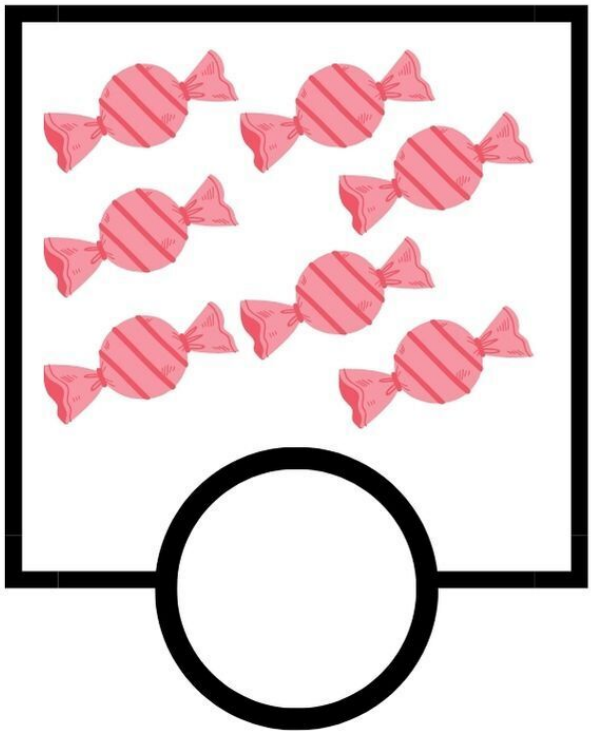

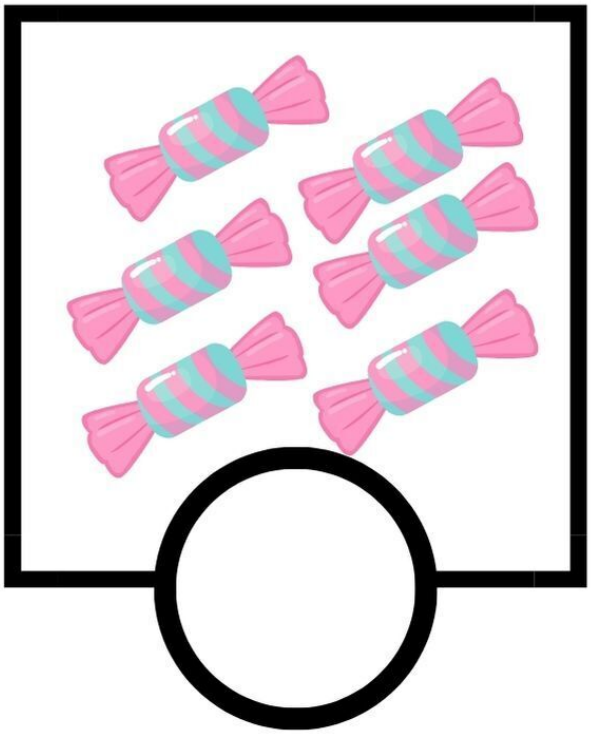

عد ولون بطاقة العدد المناسب في كل مجموعة

SHREM ARTS
www.shremarts.com

عد الاشياء ثم اكتب العدد المناسب

SHREM ARTS
www.shremarts.com

٣٥
٢٥ ١٢

١٥
٣٩ ١٢

٥
٤ ٢

٧١
٦٦ ٧٣

١٧
١٠ ١٥

٢٨
٥٥ ٤٣

٨
٩ ٧

٣٠
٢٣ ٢٦

ارسم دائرة حول العدد الاصغر في كل بطاقة

SHREM ARTS
www.shremarts.com

٨٠

٩٩ ١٠٠

٣٠

٥٣ ٢٨

٢٢

٤٣ ٥٥

١٦

٢٠ ٢١

٦

٣ ٥

١٢

٩ ٥

لون بطاقة العدد الاكبر في كل مجموعة